vrij, innovatief & interactief onderwijs

Tongeren - Borgloon

Naam: ..... Klas: ..... Nr.: ....

Vak: ..... Leraar: .....

Datum: ..... Cijfer: .....

TOETS: Classificatie van het plantenrijk /20

1.

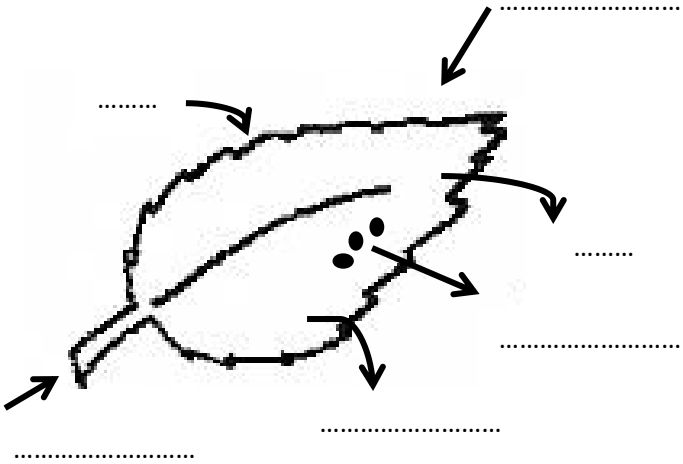

Leg fotosynthese uit a.d.h.v. een tekening. /6

2. Verklaar volgende begrippen. /6

- Thallus:
- Rhizoïden:
- Sporen:
- Vaatbundel:
- Naaktzadig:
- Tweezaadlobbigen:

3. Geef de 4 classificatiecriteria en classificeer onderstaande organismen. /8

CLASSIFICATIECRITERIA	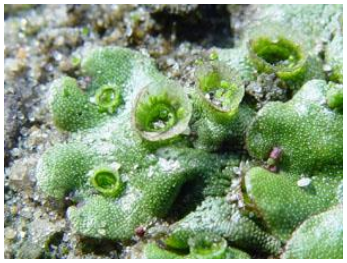 **parapluutjesmos**	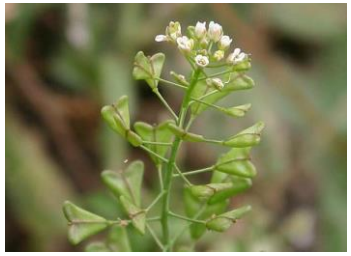 **gewoon herderstasje**	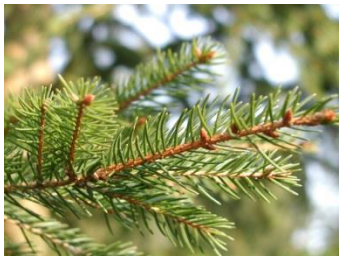 **Fijnspar**
1.			
2.			
3.			
4.			